Orientace v mapě

4. ročník

2018/2019

Vytvořila Mgr. Ladislava Kašparová

1) Co to je mapa?
2)

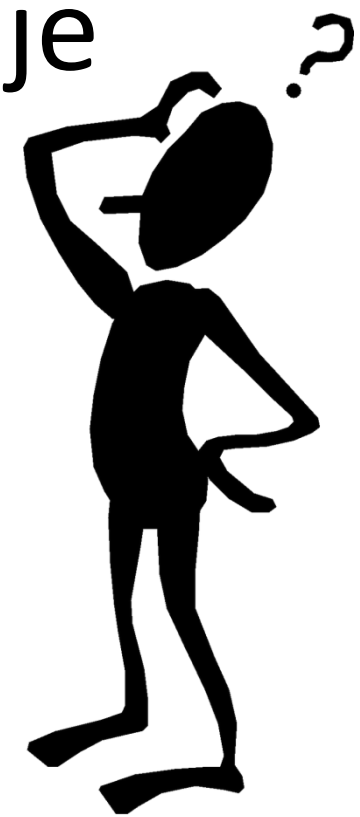

Jak se jmenuje kniha, kde je více map?

1) Mapa je zmenšený obraz zemského povrchu.
2) Kniha se jmenuje atlas.

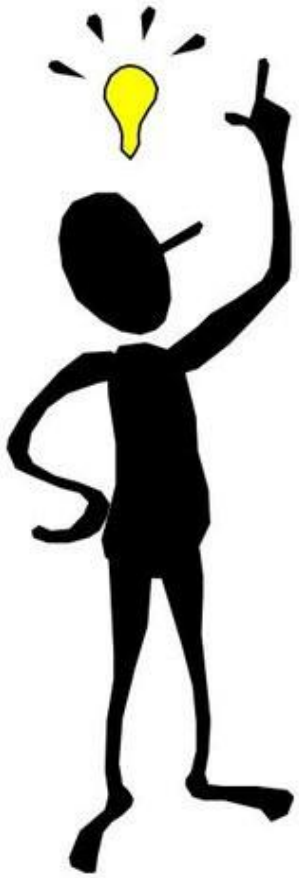

3)

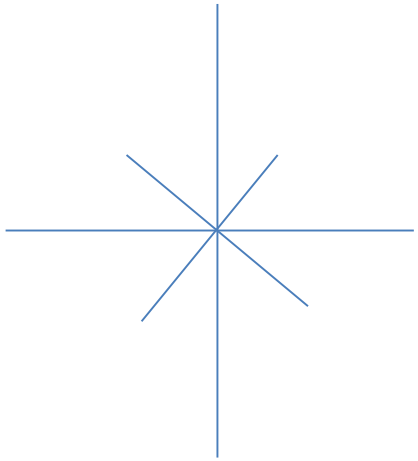

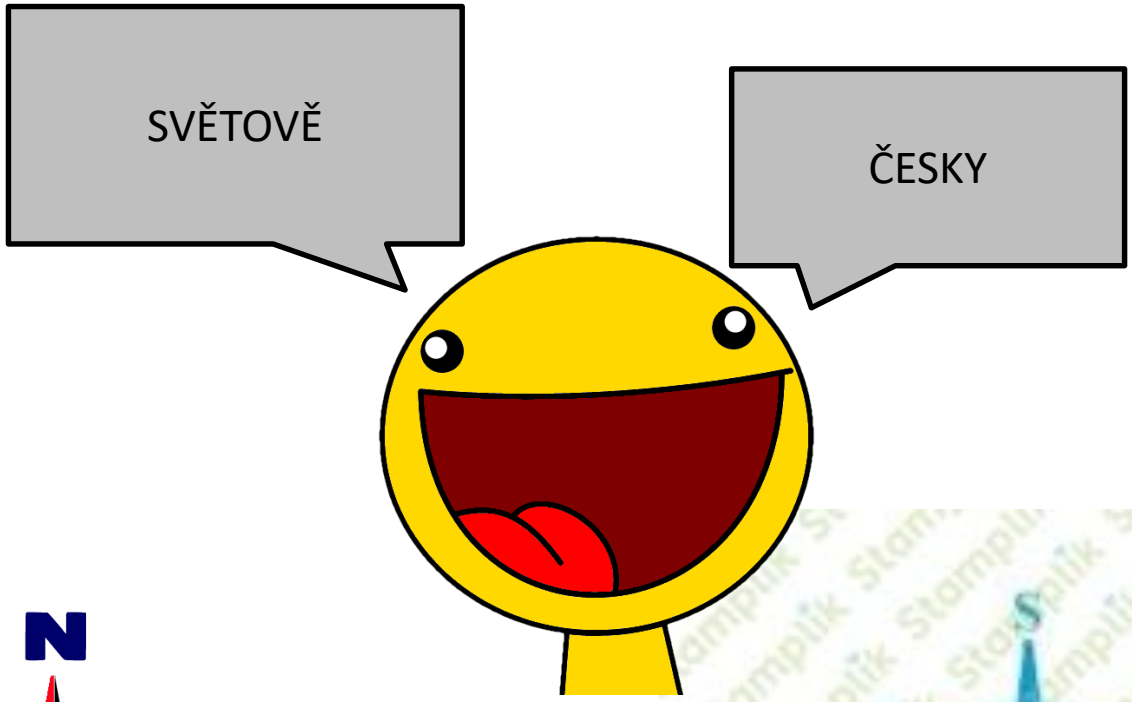

Nakresli směrovou růžici a popiš hlavní a vedlejší světové strany.

SVĚTOVĚ
ČESKY

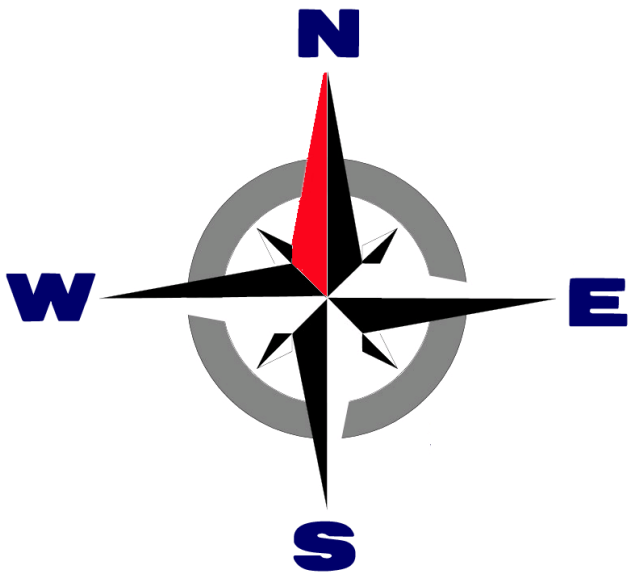
N
W
E
S

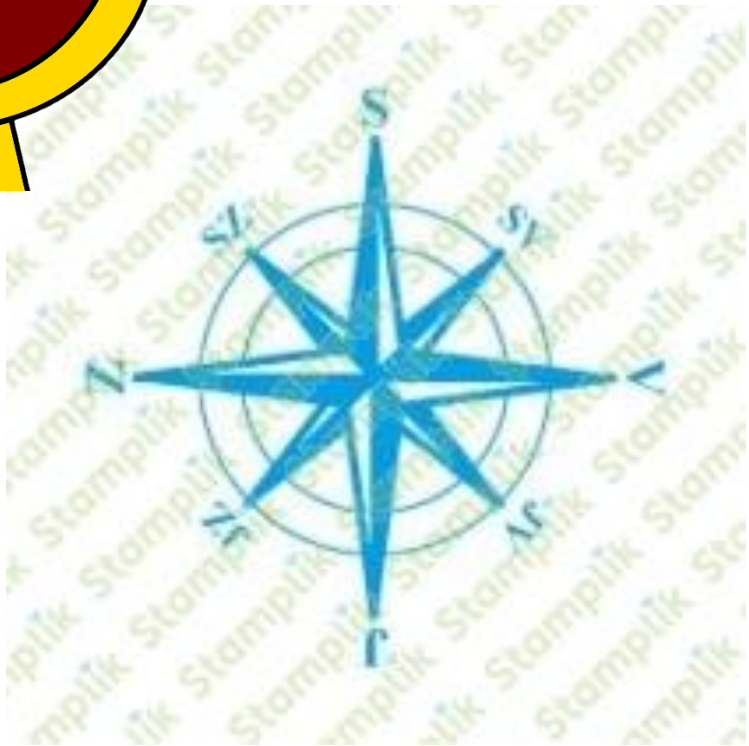

4)

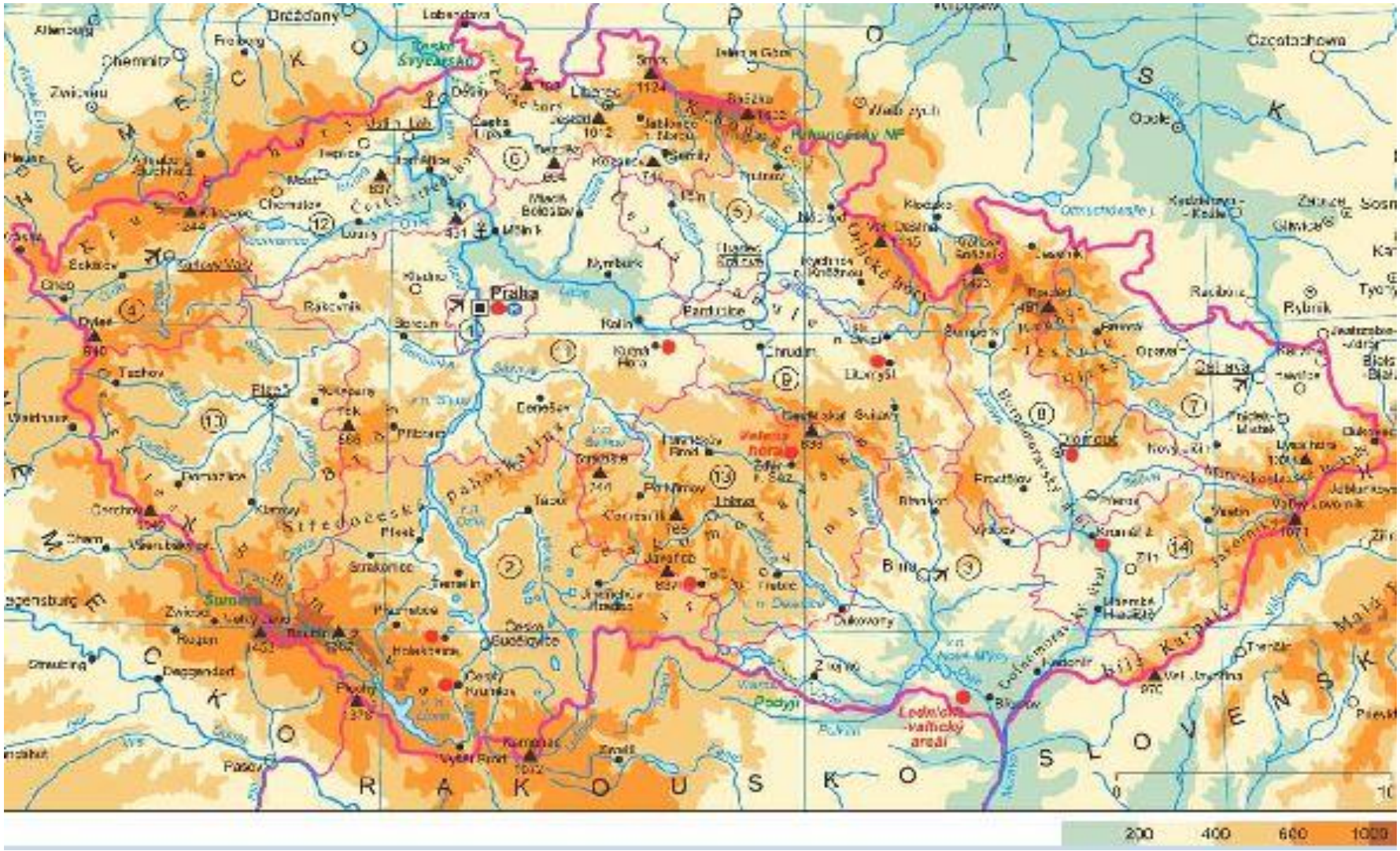

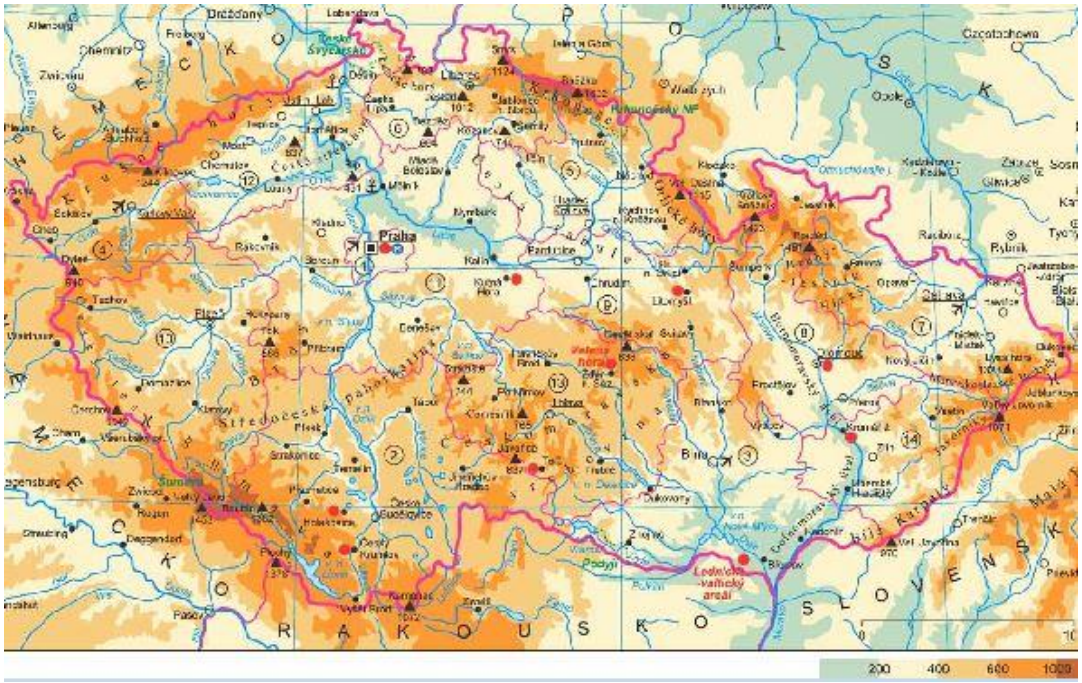

Co znamenají jednotlivé barvy na mapě?

4) Co znamenají jednotlivé barvy na mapě?

HNĚDÁ- pohoří

ZELENÁ-nížiny

MODRÁ- vodní plochy

5)

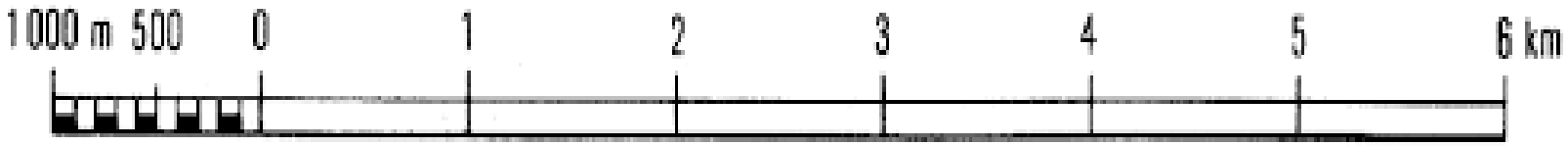

Co znázorňuje měřítko mapy?

1 : 100 000

1 cm na mapě odpovídá 1 km ve skutečnosti

5)

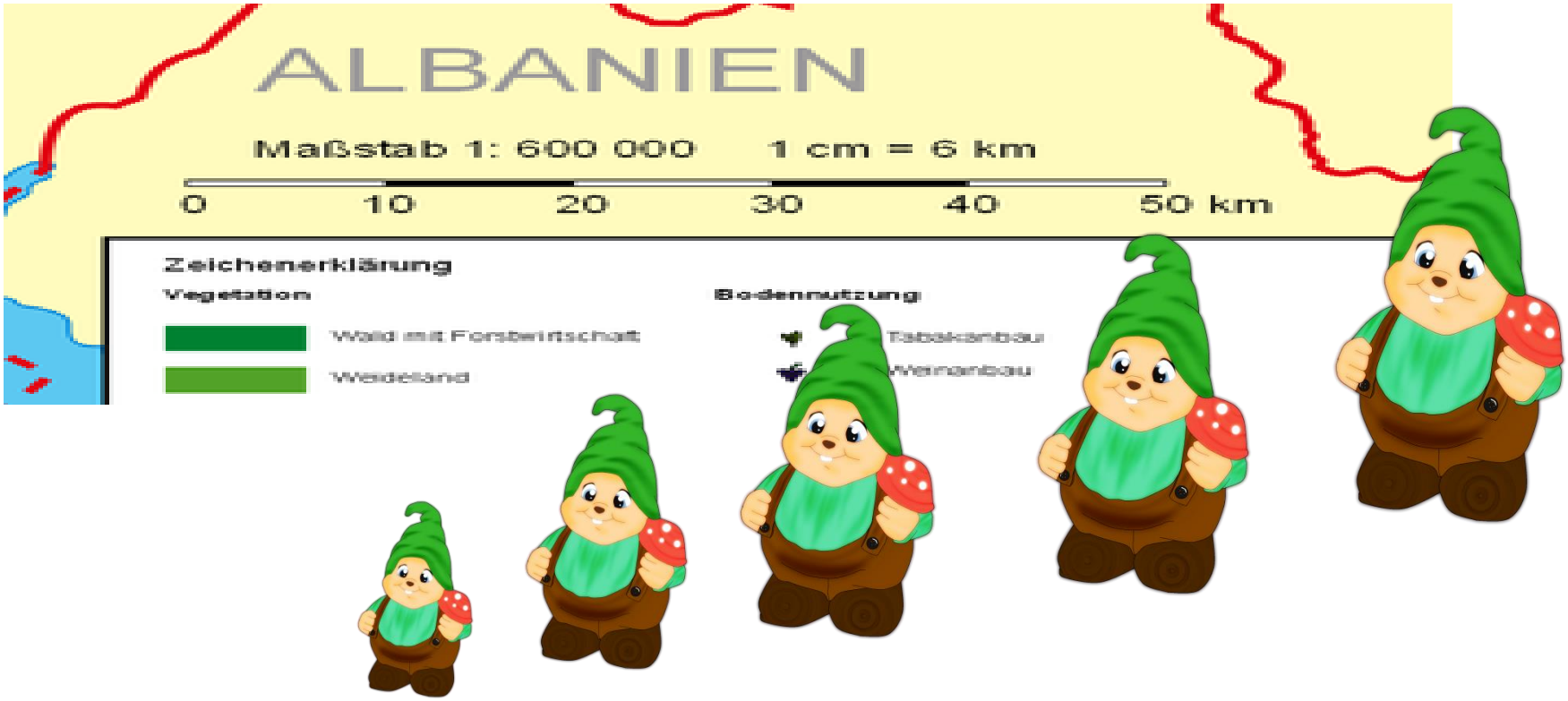

Měřítko znázorňuje míru zmenšení.

6) Nakresli smluvní značky:

zřícenina	železnice
zámek	kostel
jeskyně	silnice
camp	dálnice

6) Smluvní značky na mapách:

zřícenina 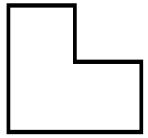

železnice 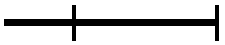

zámek 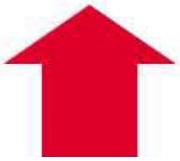

kostel 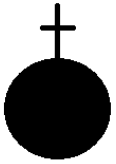

jeskyně 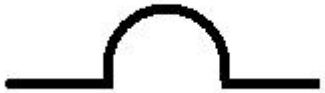

silnice 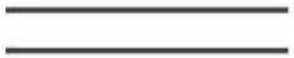

camp 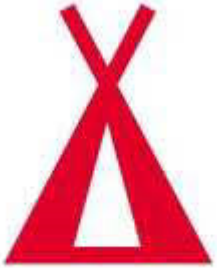

dálnice 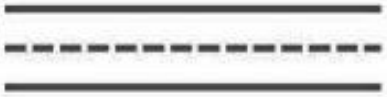

Něco pro zasmání.

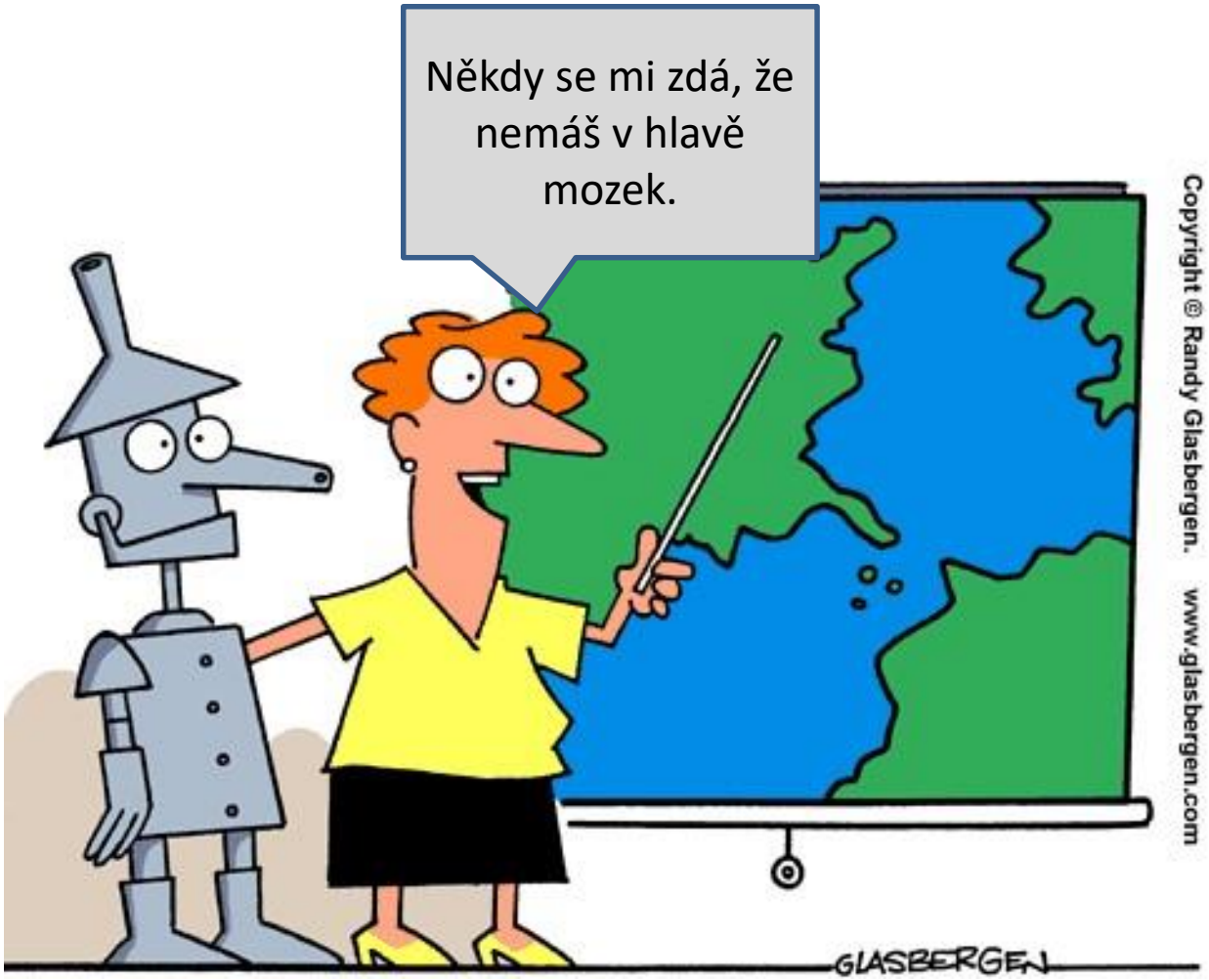